h.

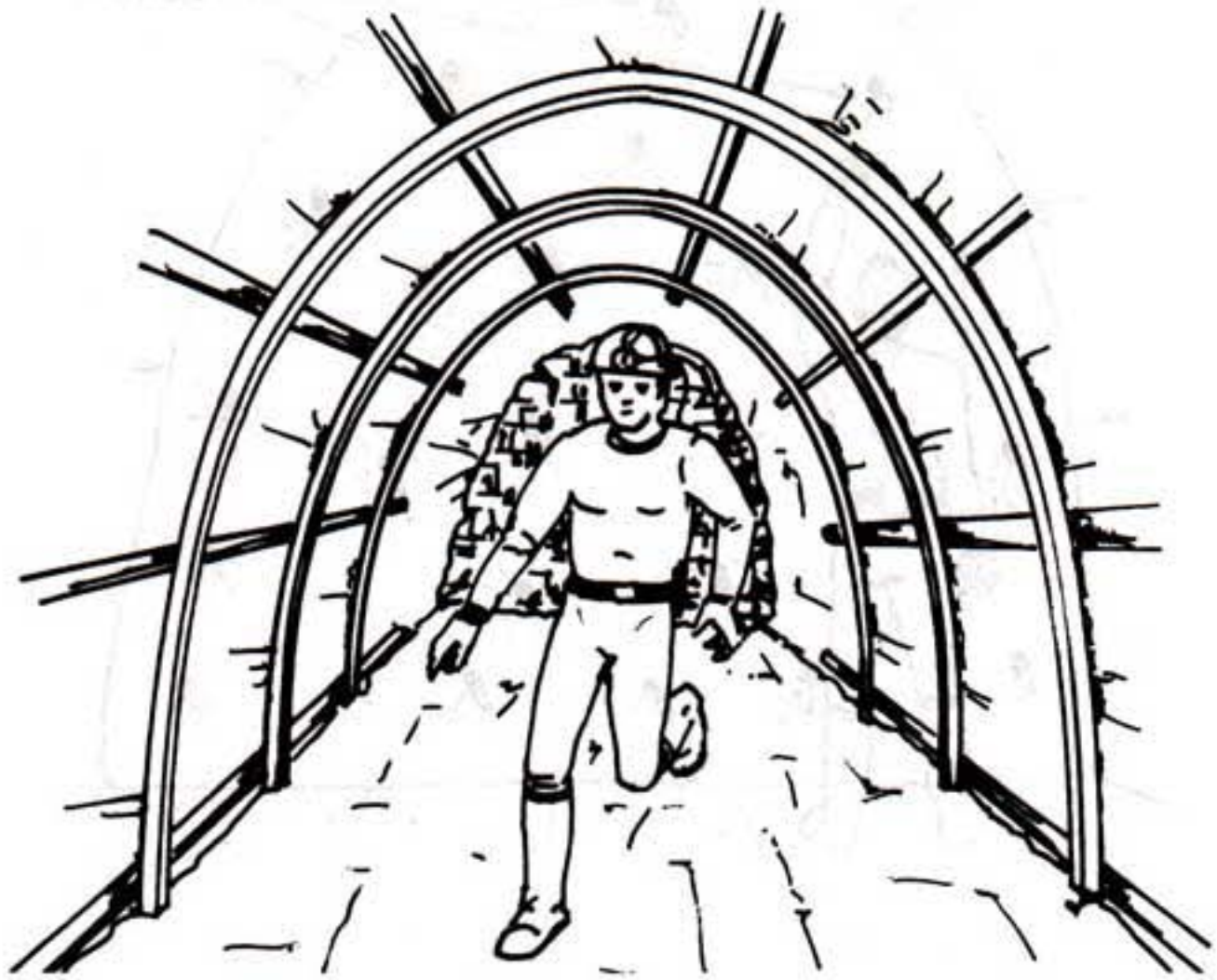

**El dinamitero debe retirarse inmediatamente del frente después de haber encendido la última mecha, o al haber cambiado de color amarillo a rojo la yesca.**

i. **El dinamitero y ayudante deben protegerse en un sitio seguro, lo más lejos posible.**

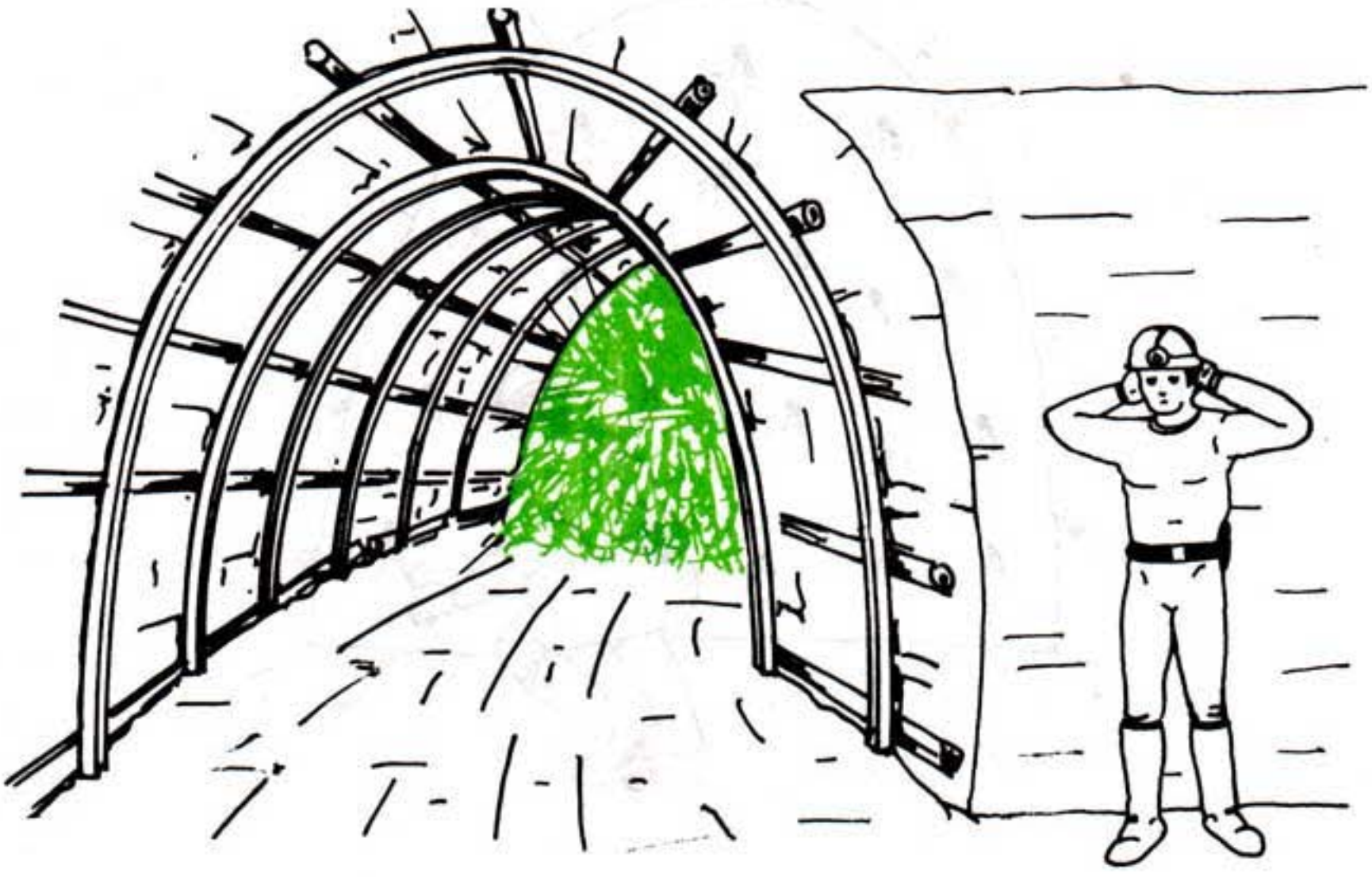

- **En un salvavidas.**

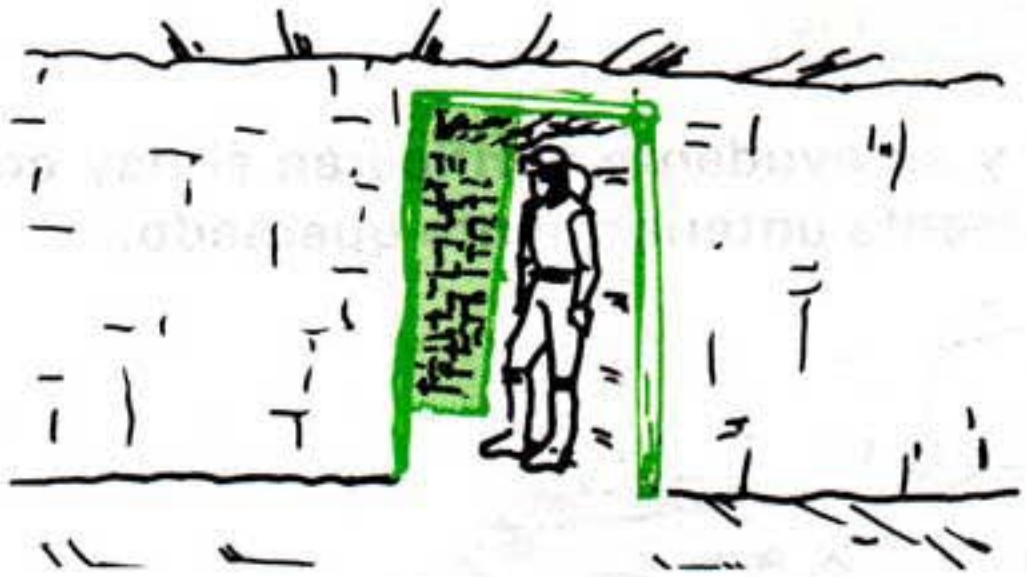

- **Utilice las sorderas.**

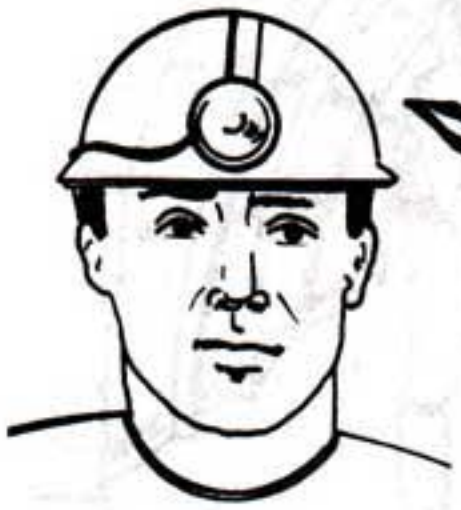

**¡ATENCION!**

Cuando la llama de la yesca cambie del color amarillo a color rojo, una vez prendida la última mecha **o sin prenderla, ustedes estarán en la obligación de retirarse del frente sin demora y buscar un lugar seguro.**

**NO Intente seguir prendiendo las mechas restantes con otra yesca.**
**¡ESTA PROHIBIDO!**

## OPERACION No. 4.

### Comprobar los resultados

a.

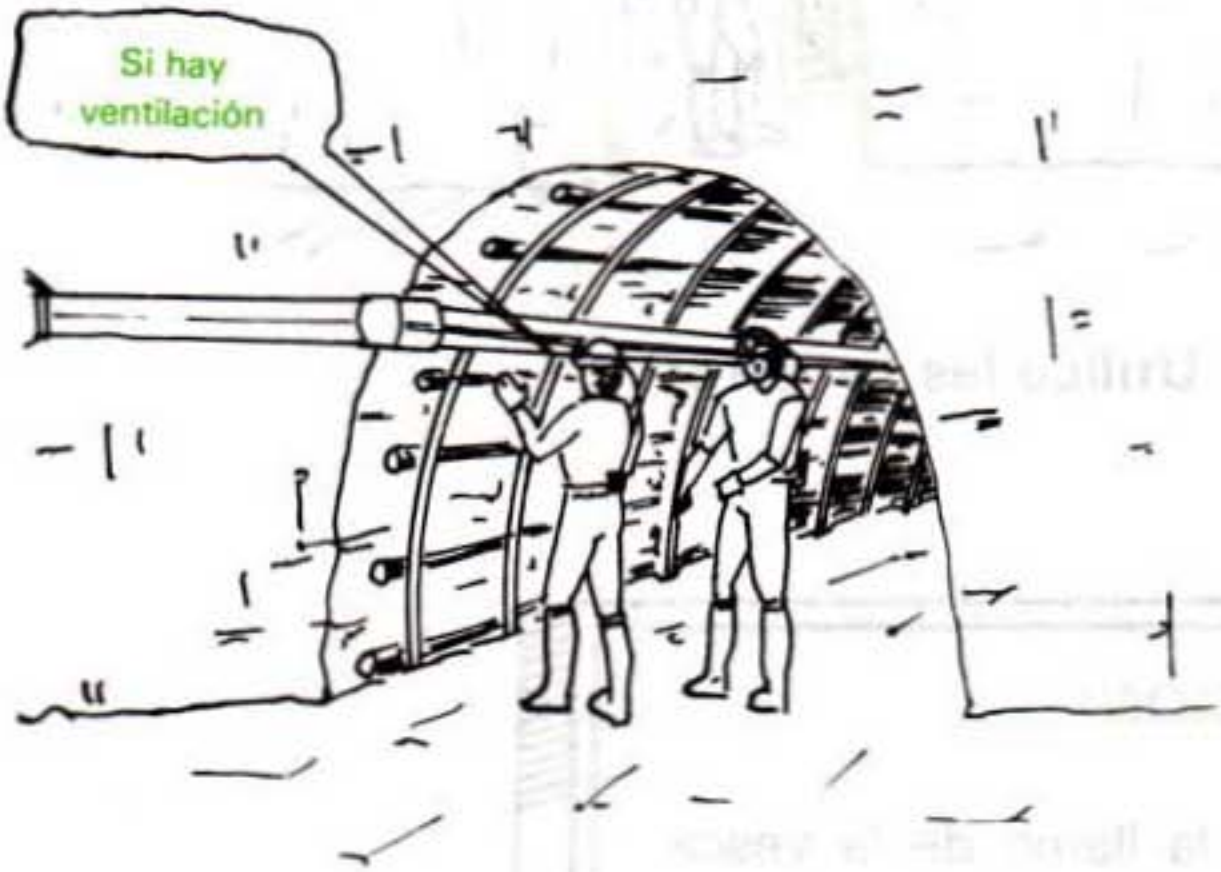

**El dinamitero y su ayudante verificarán si hay corriente de ventilación al frente anteriormente quemado.**

b.

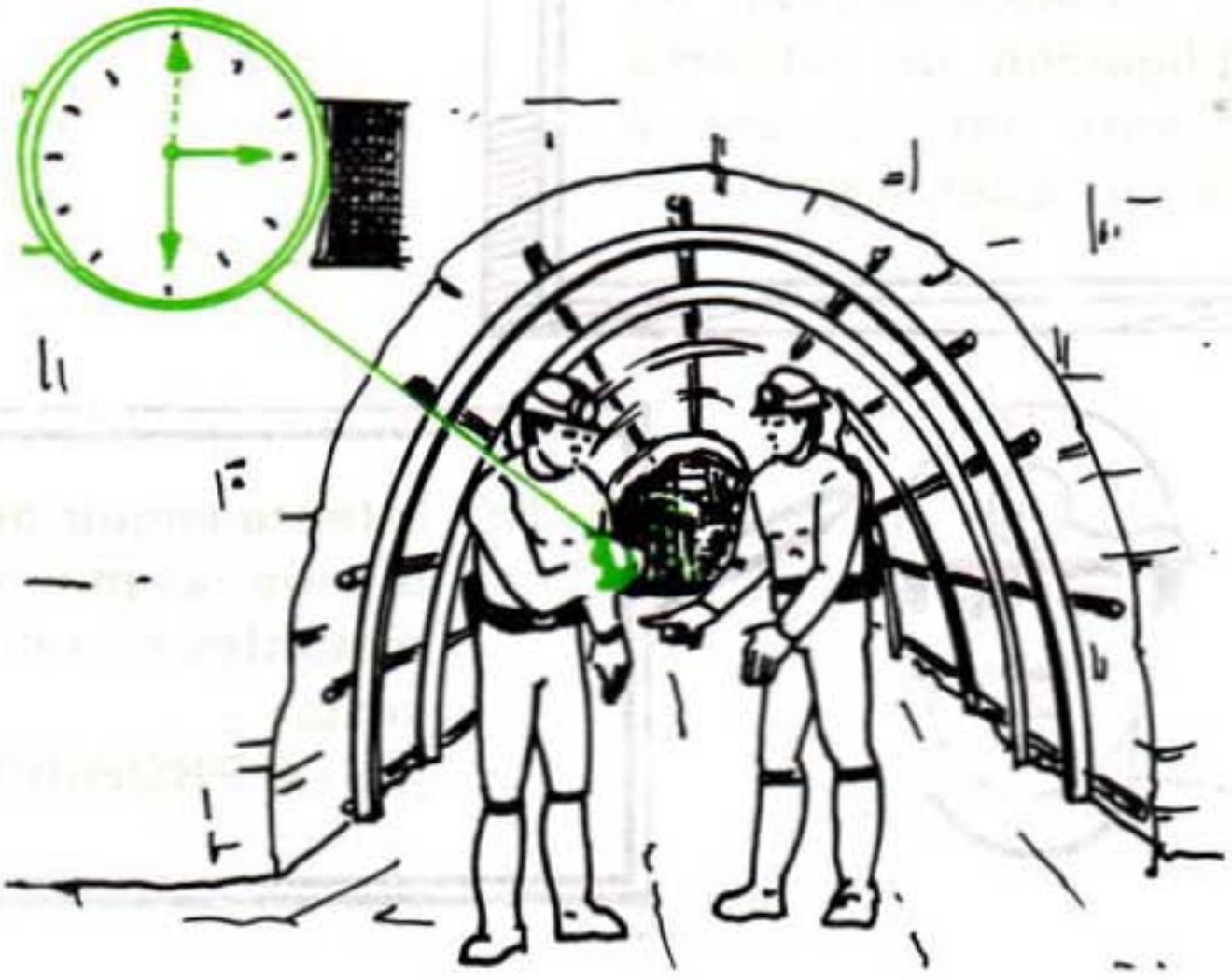

**Entre al frente,de 30 minutos de haber realizado la quema.**

c.

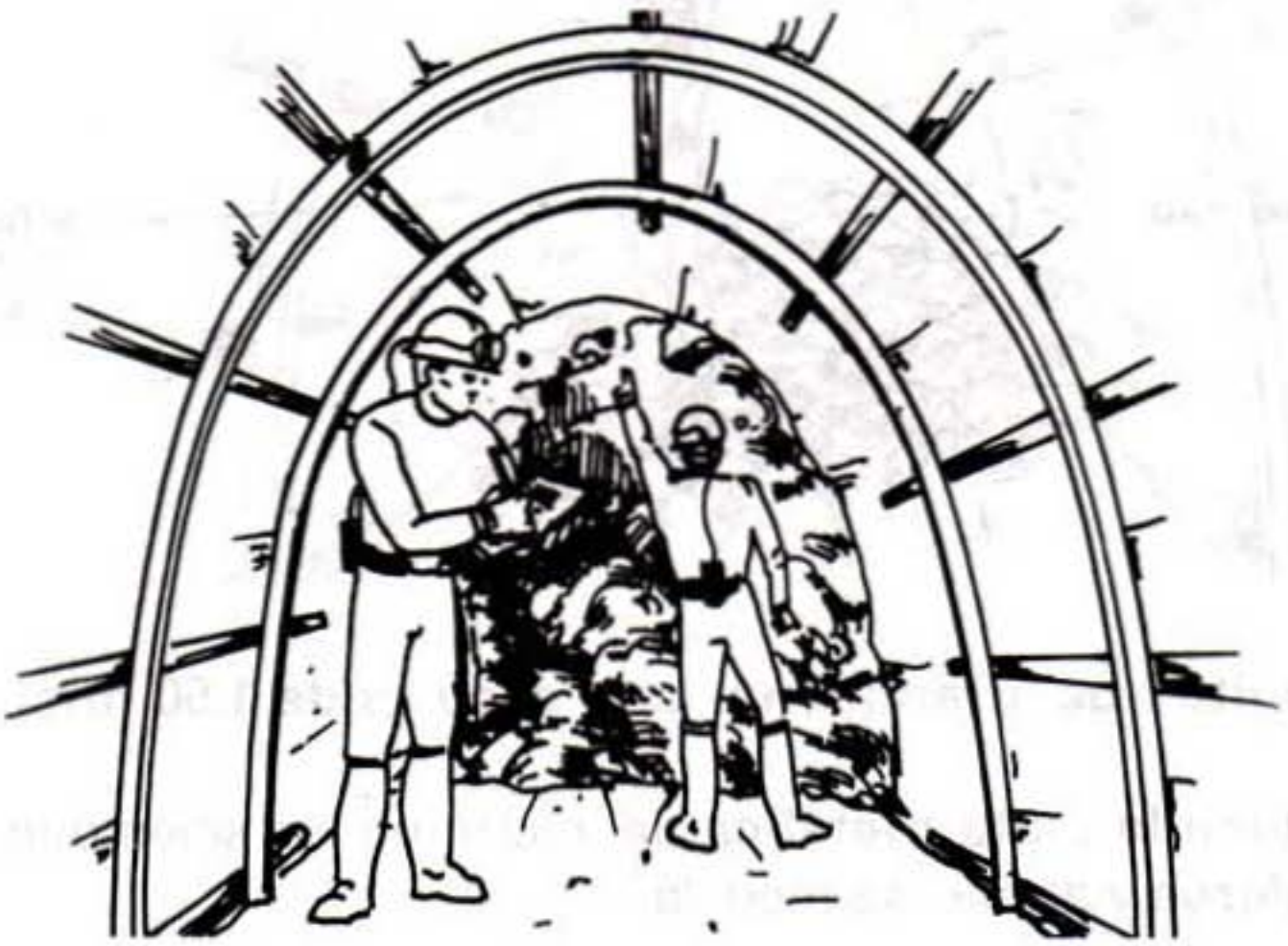

**El dinamitero verifica que no haya tiros fallidos***, si hay tiros fallidos dé **aviso inmediato** a su jefe de turno cerrando las entradas al frente mientras su jefe dispone lo más conveniente.

**Proceda a hacer el informe.**

## OPERACION No. 5.

### Realizar el informe.

**(Lo realiza el dinamitero).**

a. **Verifica la longitud del arranque.**

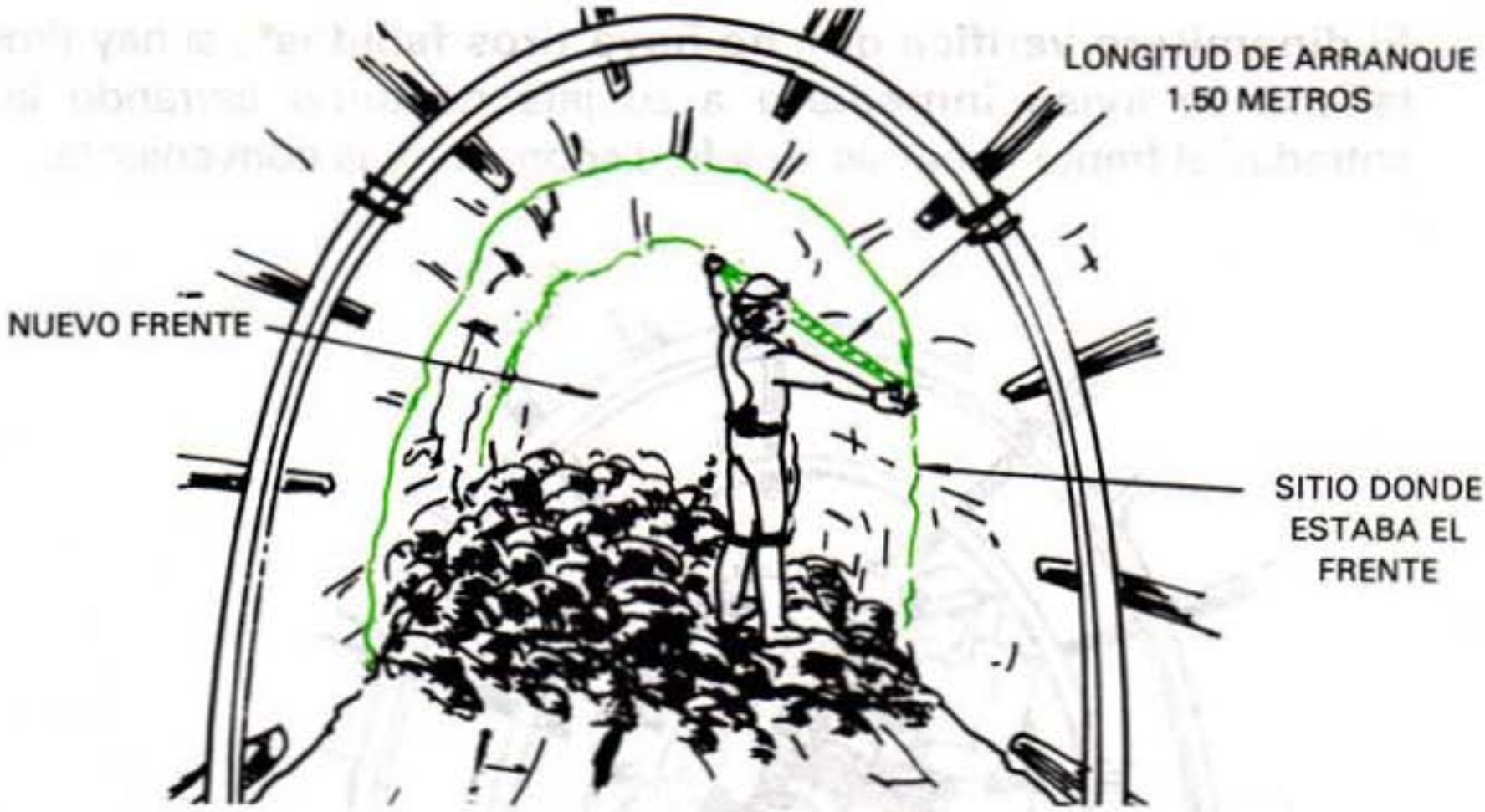

Ejemplo, si se perforan barrenos de 1.80 metros de longitud, mida con el **metro la verdadera** longitud desde el sitio donde estaba el frente hasta el nuevo frente.

* **Fallido**: Barreno cuya mecha no fue quemada.

**La longitud de arranque en esta caso es de 1.50 mts.**

b.

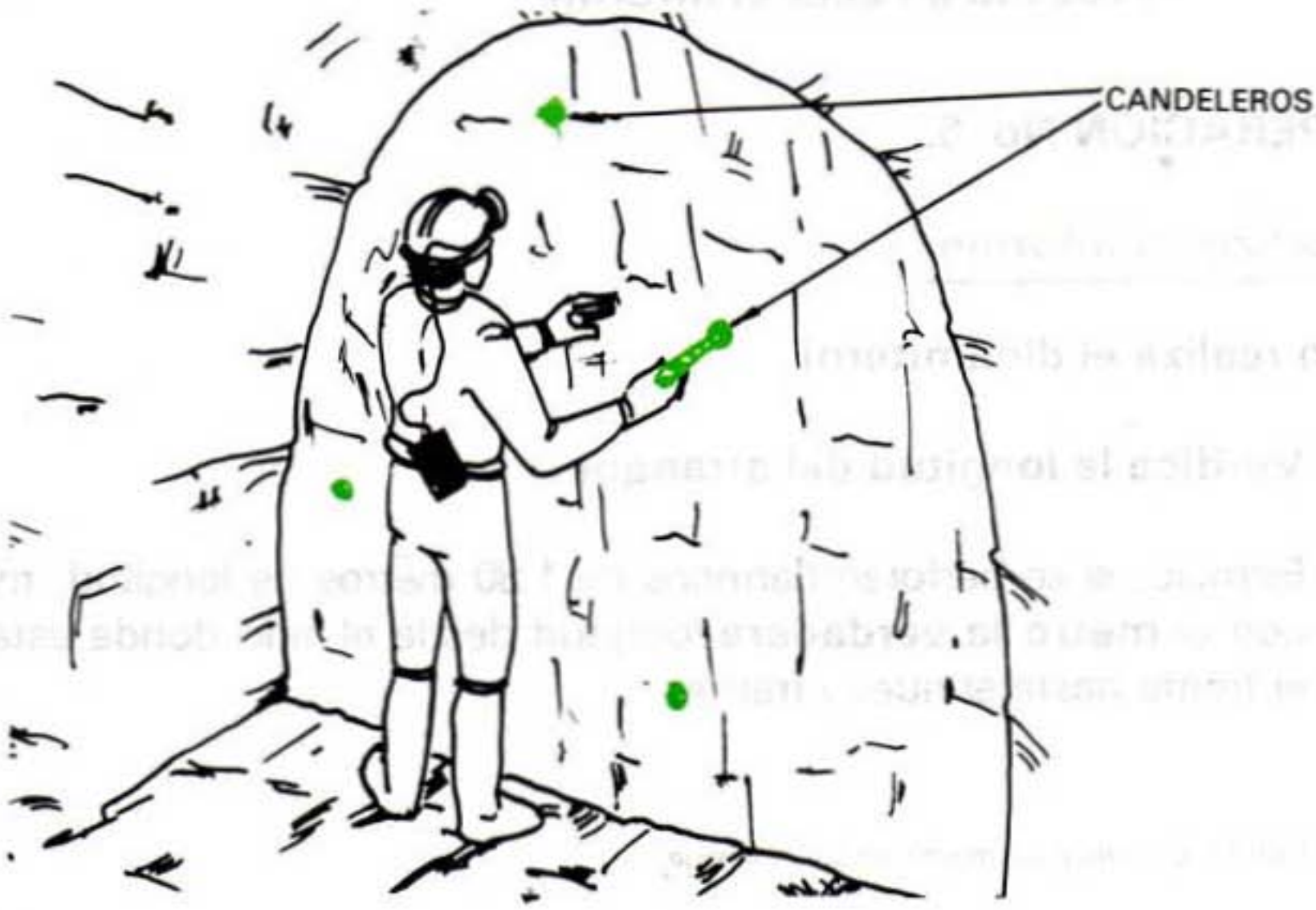

**Introduce la cinta metálica** del metro en los sitios que existen **candeleros** y anota esa medida.

c.

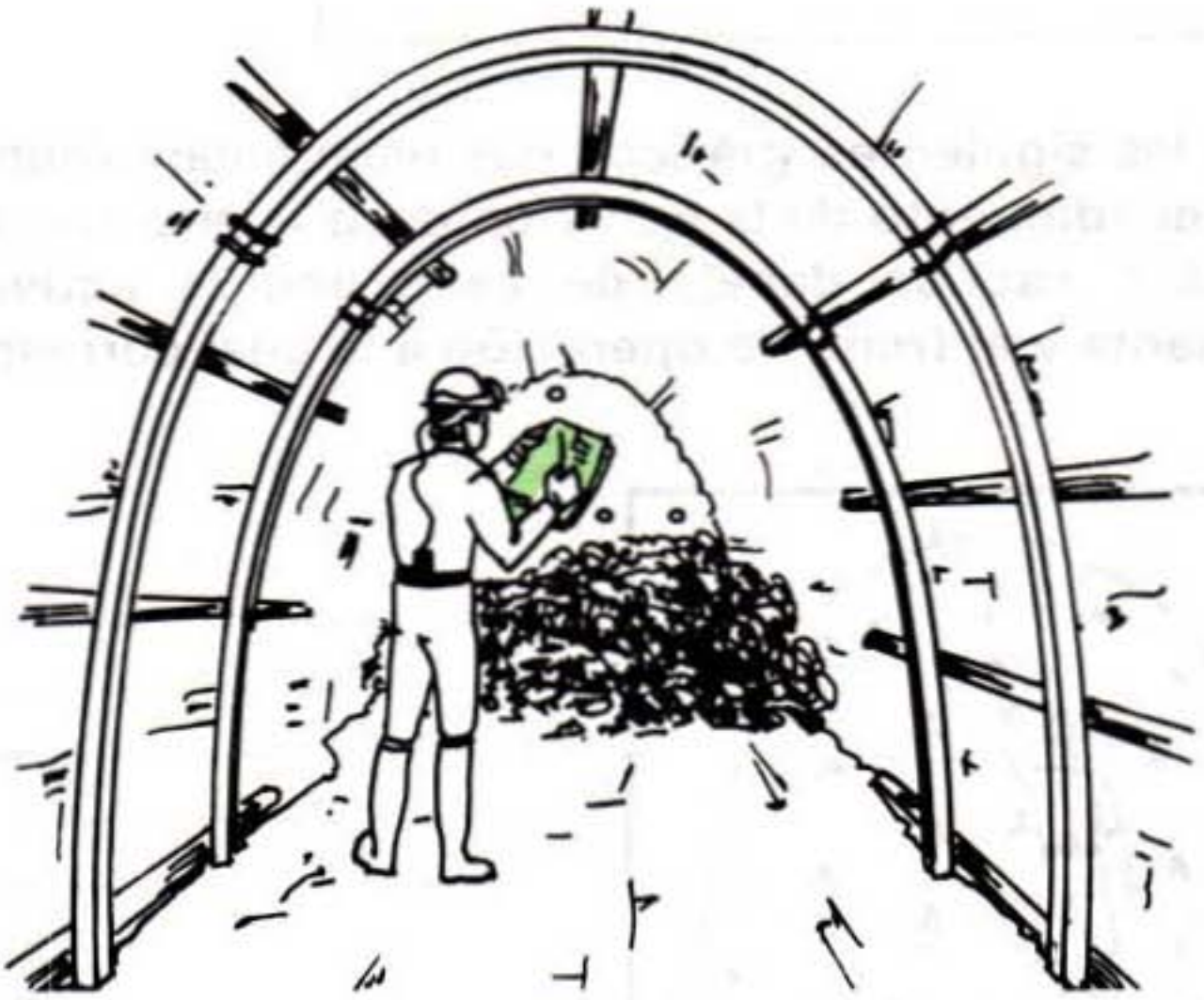

**El dinamitero anota los tiros fallidos,** si los hay; de igual forma el volumen de material arrancado, tamaño del material, distancia de lanzamiento y forma del montón.

d.

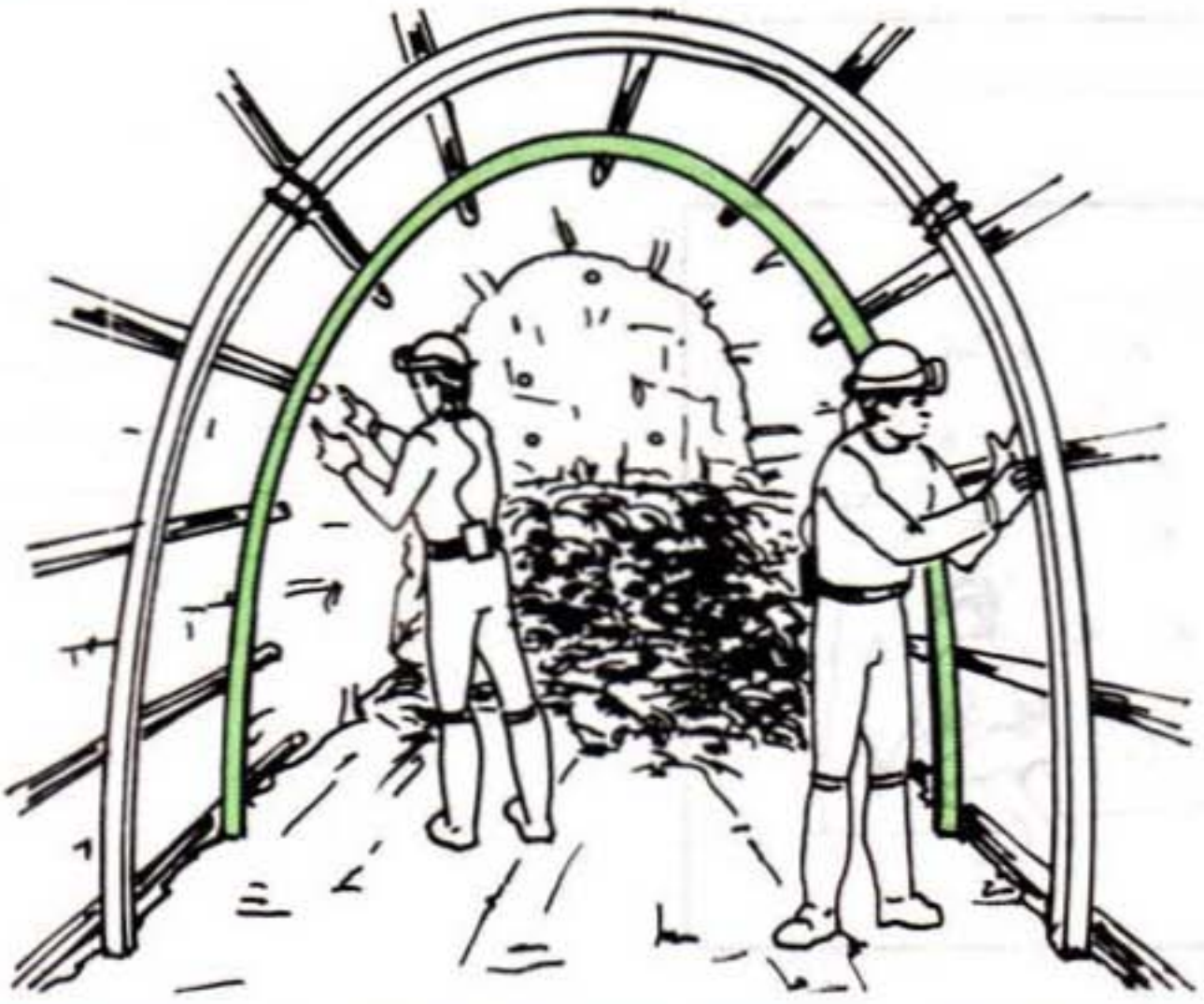

**El ayudante revisa el sostenimiento** y las instalaciones y le comunica al dinamitero lo observado.

El dinamitero entrega al jefe de turno el informe.

# AUTOCONTROL No. 4

1. Dados los **siguientes gráficos** que representan algunos **pasos del procedimiento** de la ejecución de la quema con mecha de seguridad, **escriba debajo de cada uno la actividad que representa y al frente la operación a la cual corresponde.**

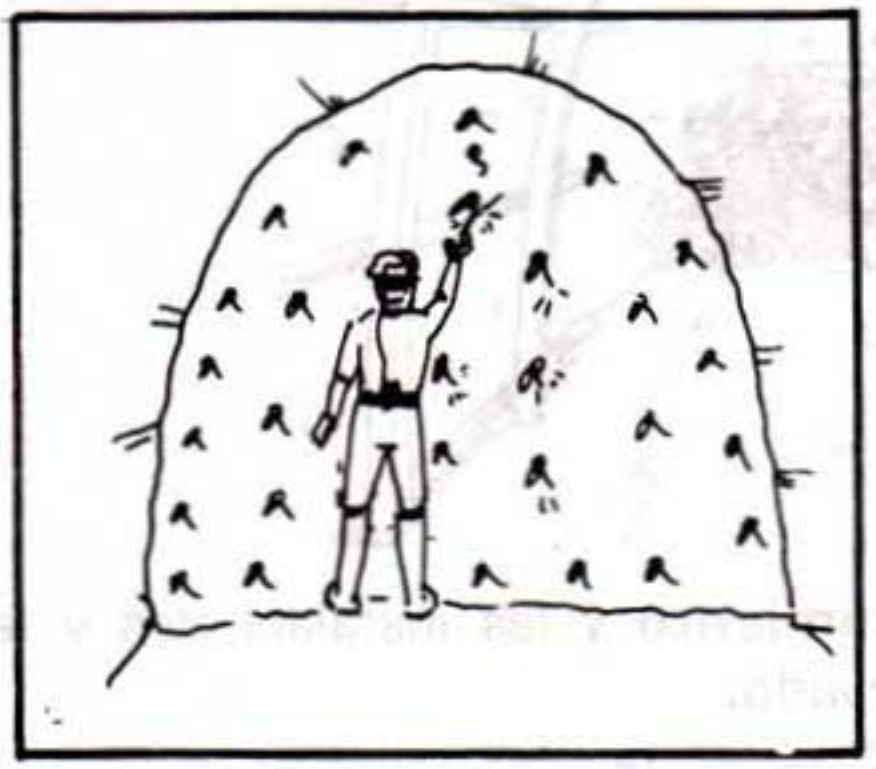

a. _____

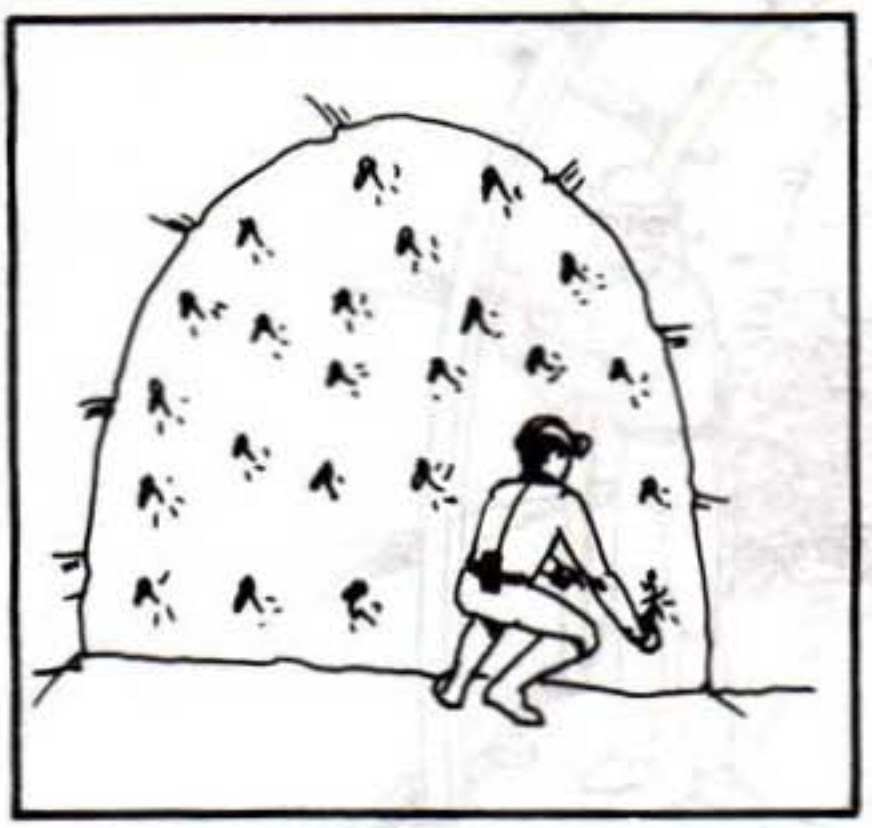

b. _____

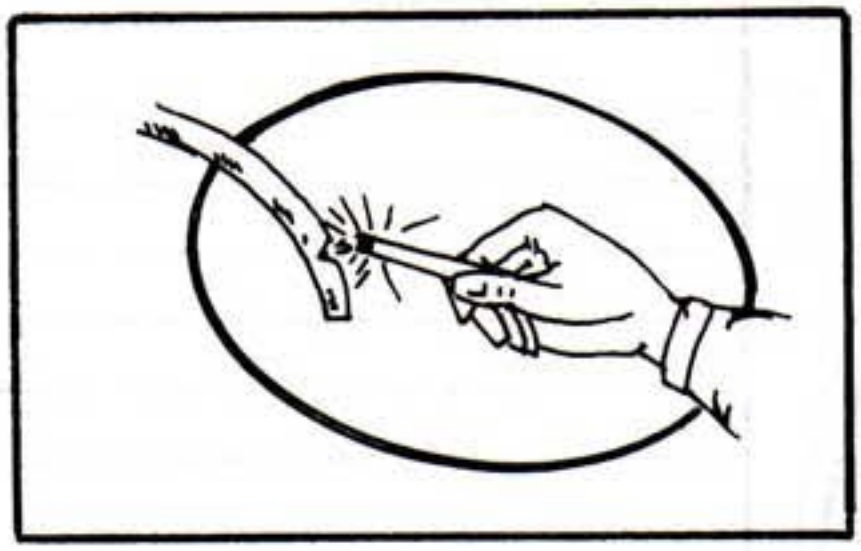

c. _____

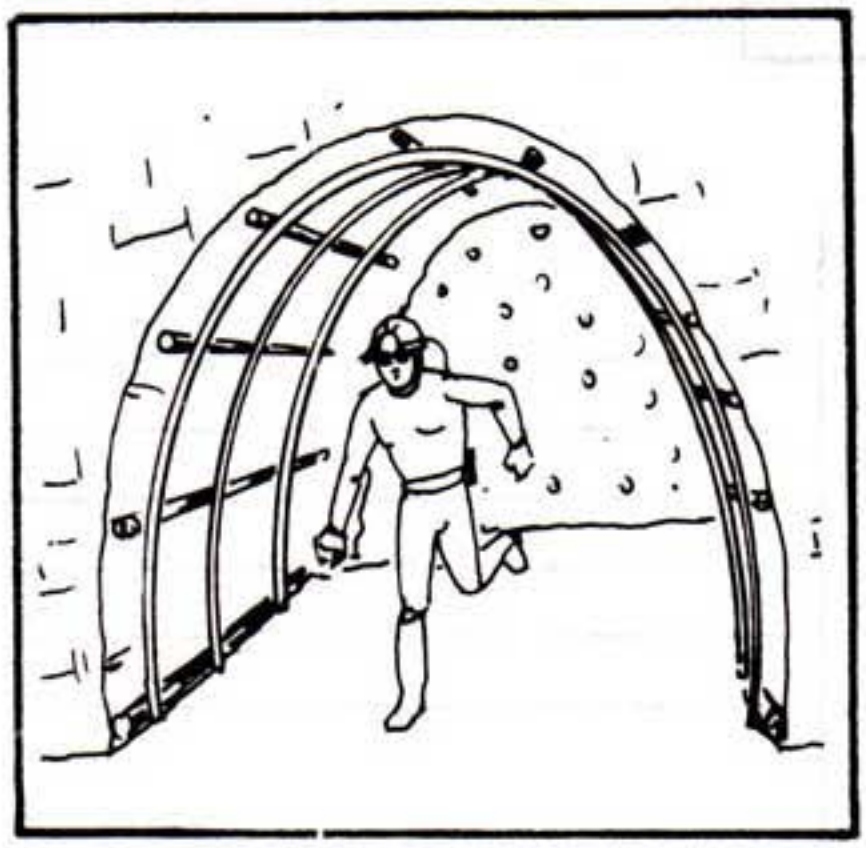

d. _____

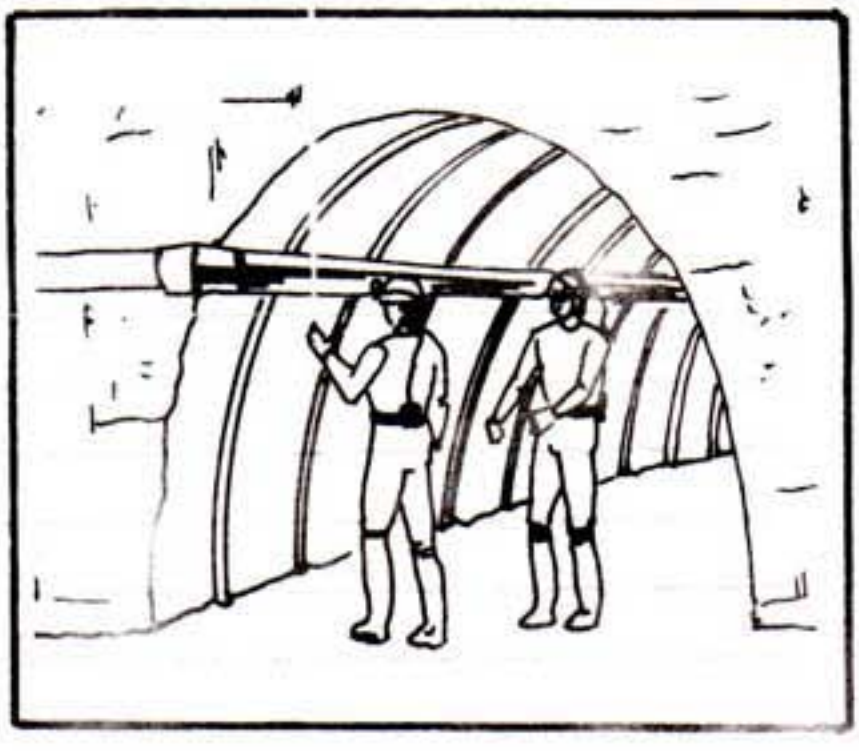

e. _____